EXERCICIS SOBRE LES DIAPOSITIVES DE LA PREHISTÒRIA

1. **Quan comença la història ?**

2. **Què entenem per prehistòria ?**

3. **On i quan es van trobar les restes més antigues d'homínids ?**

4.

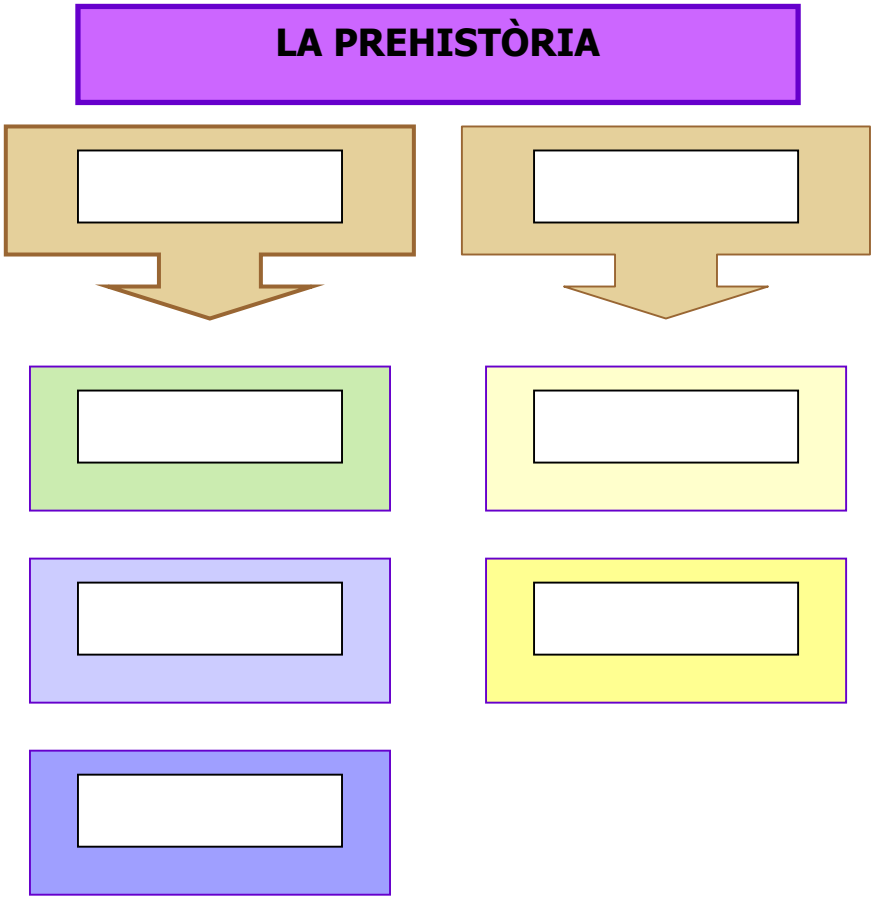

Completa aquest esquema dels períodes de la prehistòria:

5.

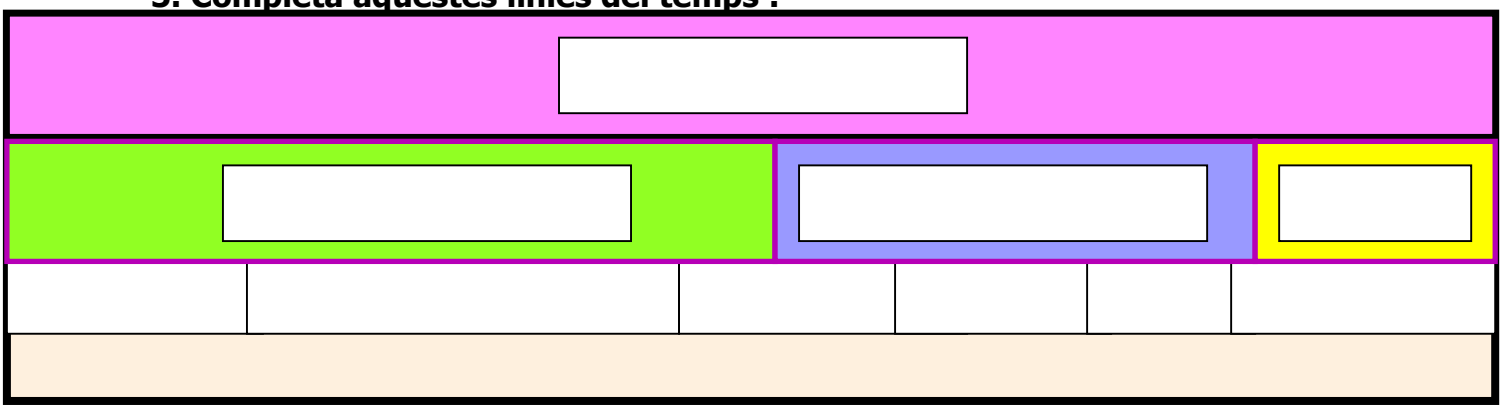

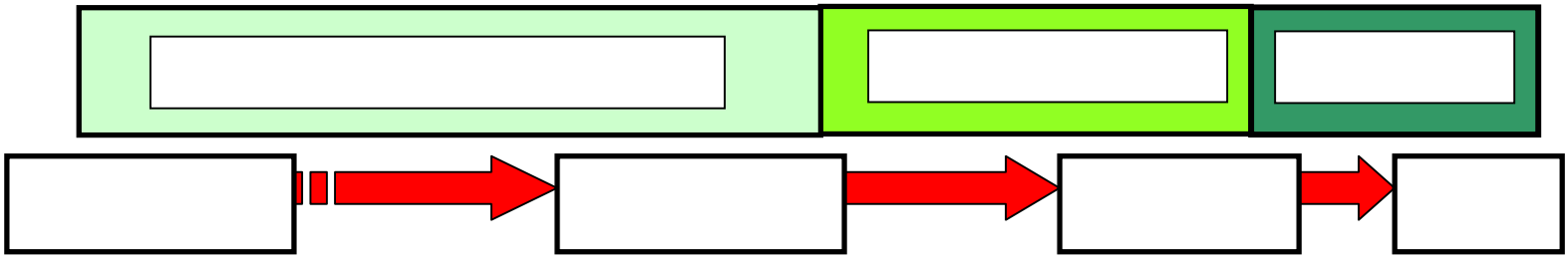

Completa aquestes línies del temps :

6.

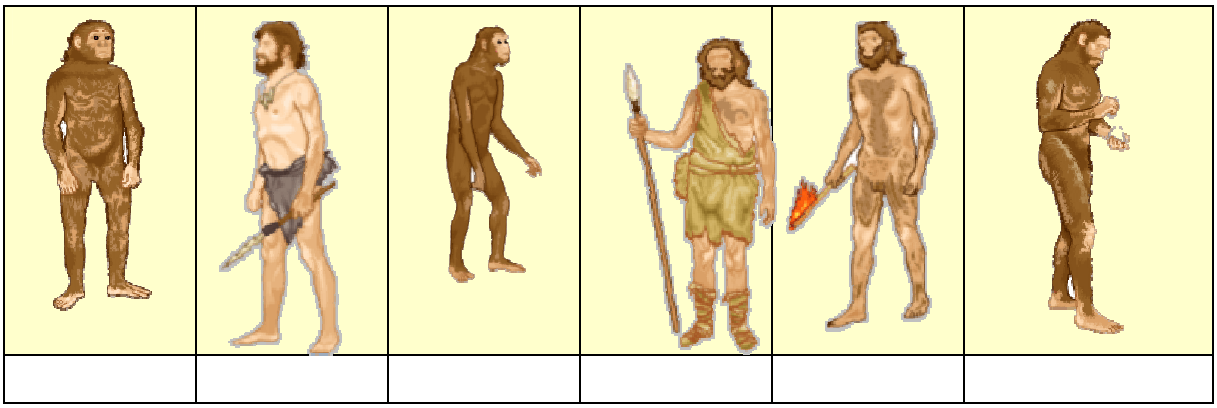

Escriu el nom de l'espécie que li correspon a sota de cada dibuix:

7. De què vivien al Paleolític ?

8. Què vol dir que al Paleolític eren nòmades ? On vivien ?

9. Durant aquesta època, van arribar a conèixer el foc ?

10. Per què diem que la societat del Paleolític era igualitària ?

11.

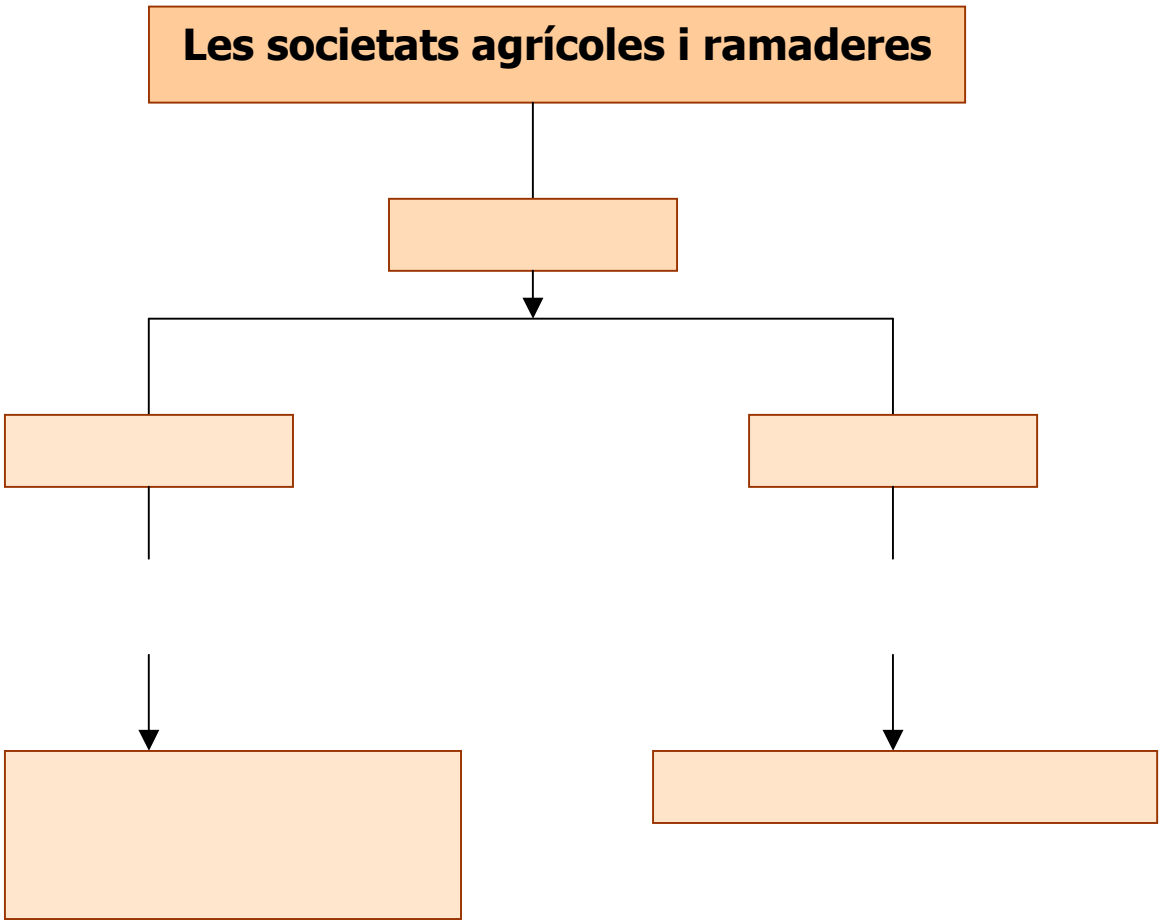

Completa aquest esquema:

12. Què vol dir que al Neolític eren sedentaris ?

13. A més a més de l'agricultura i la ramaderia, quines altres activitats feien al Neolític ?

14. Completa aquest esquema:

Pintura rupestre

15.Posa la creu on correspongui:

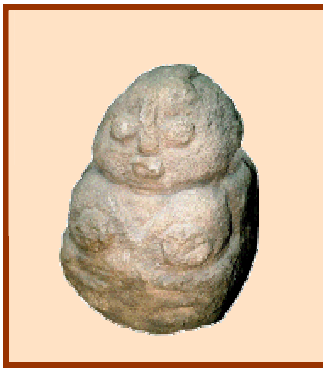

art mobiliari	
art rupestre	
megalitisme	

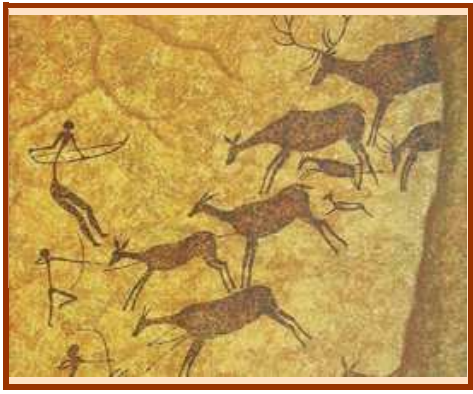

art mobiliari	
art rupestre	
megalitisme	

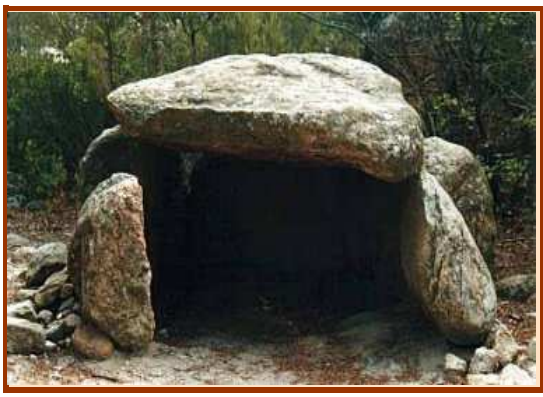

art mobiliari	
art rupestre	
megalitisme	